Krajské kolo 2024/25, kategorie EF (8. a 9. třída ZŠ)

Praktická úloha (mapa 1)

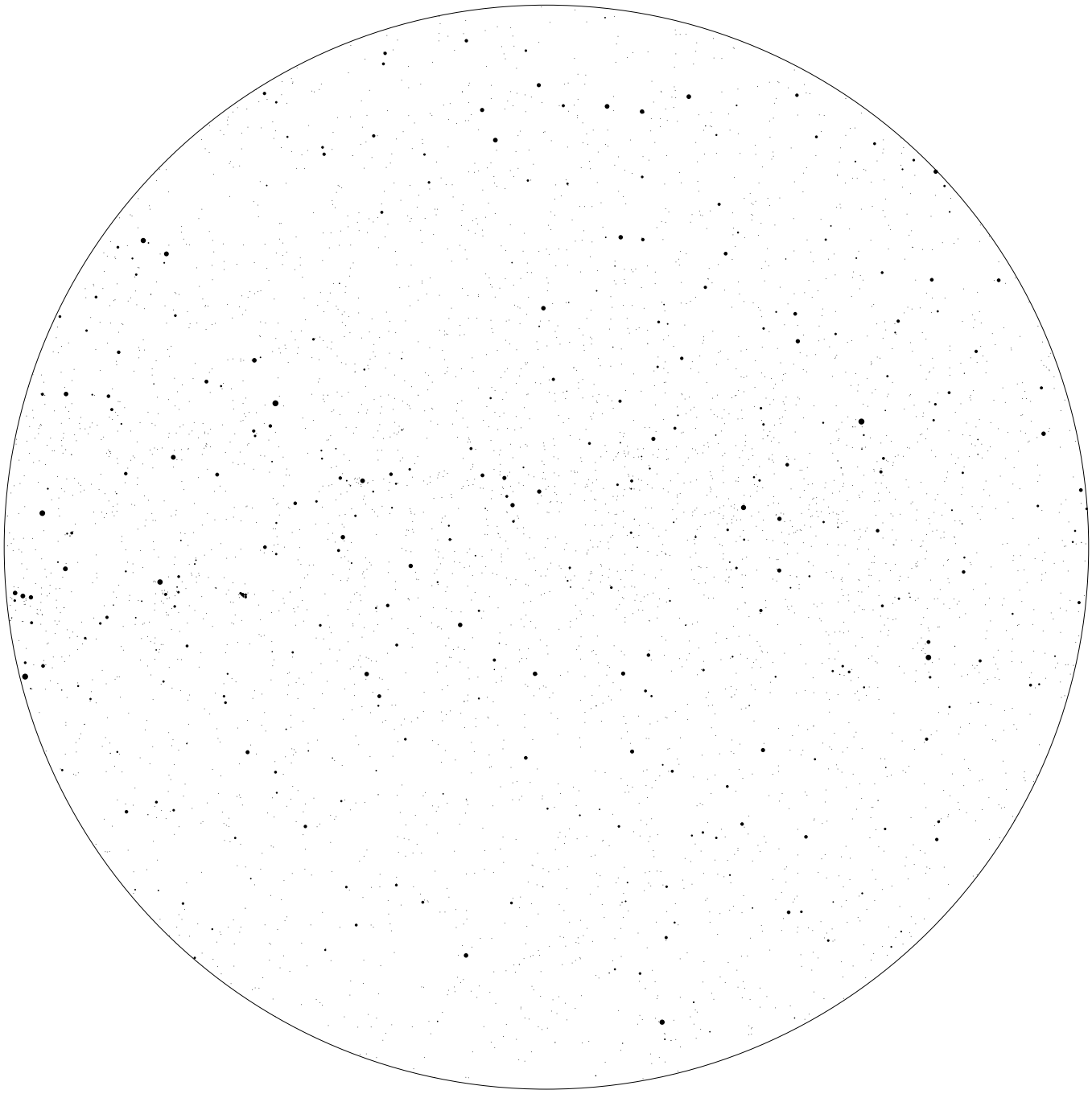

*Vyber si a vytiskni **jen jednu mapu** dle oblohy v čase pozorování. Do ní pak zakresli trajektorii ISS. Následně ji naskenuj jako **poslední stranu** řešení.*

Jméno a příjmení: _____

Krajské kolo 2024/25, kategorie EF (8. a 9. třída ZŠ)

Praktická úloha (mapa 2)

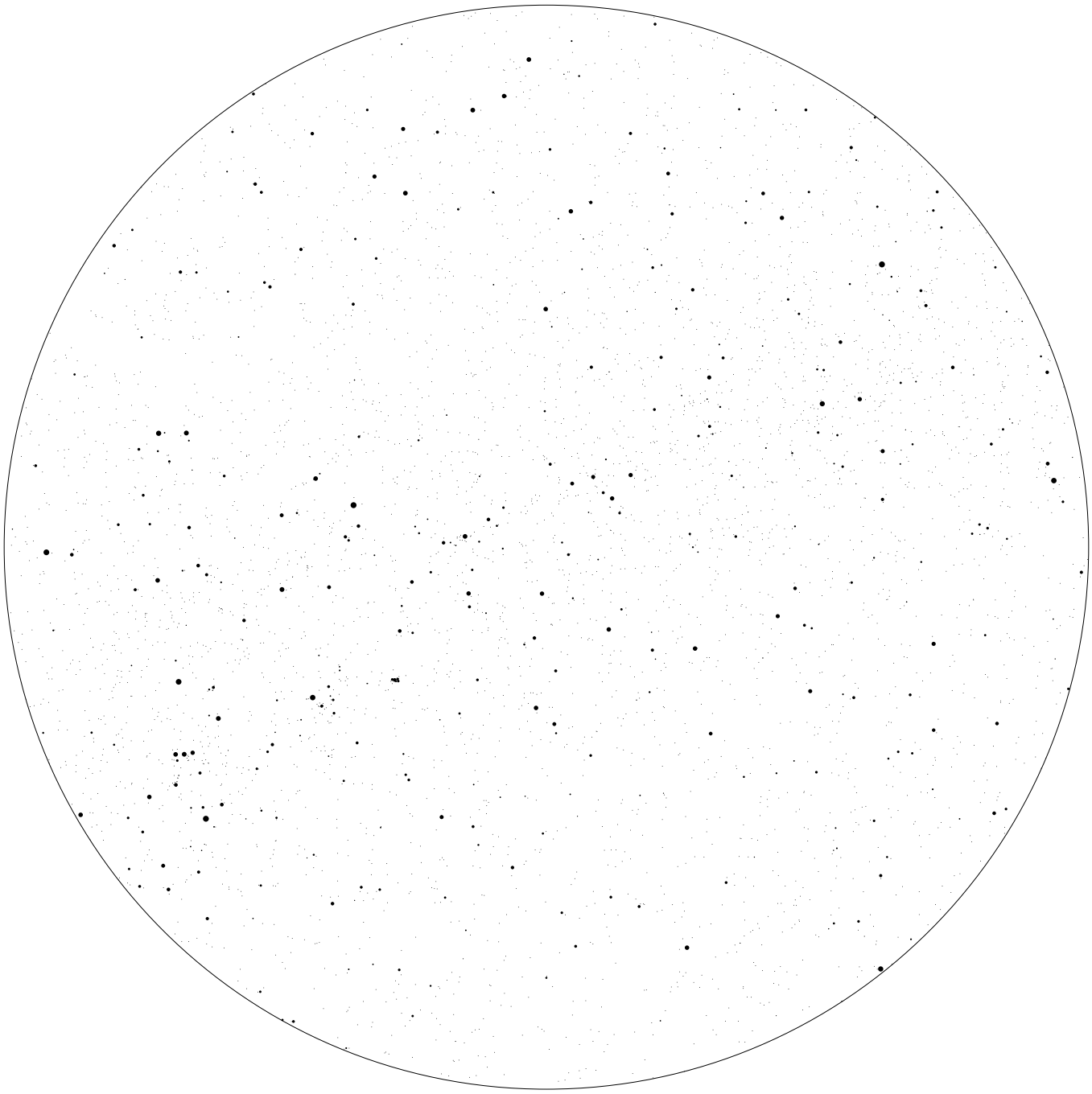

*Vyber si a vytiskni **jen jednu mapu** dle oblohy v čase pozorování. Do ní pak zakresli trajektorii ISS. Následně ji naskenuj jako **poslední stranu** řešení.*

Jméno a příjmení: _____

Krajské kolo 2024/25, kategorie EF (8. a 9. třída ZŠ)

Praktická úloha (mapa 3)

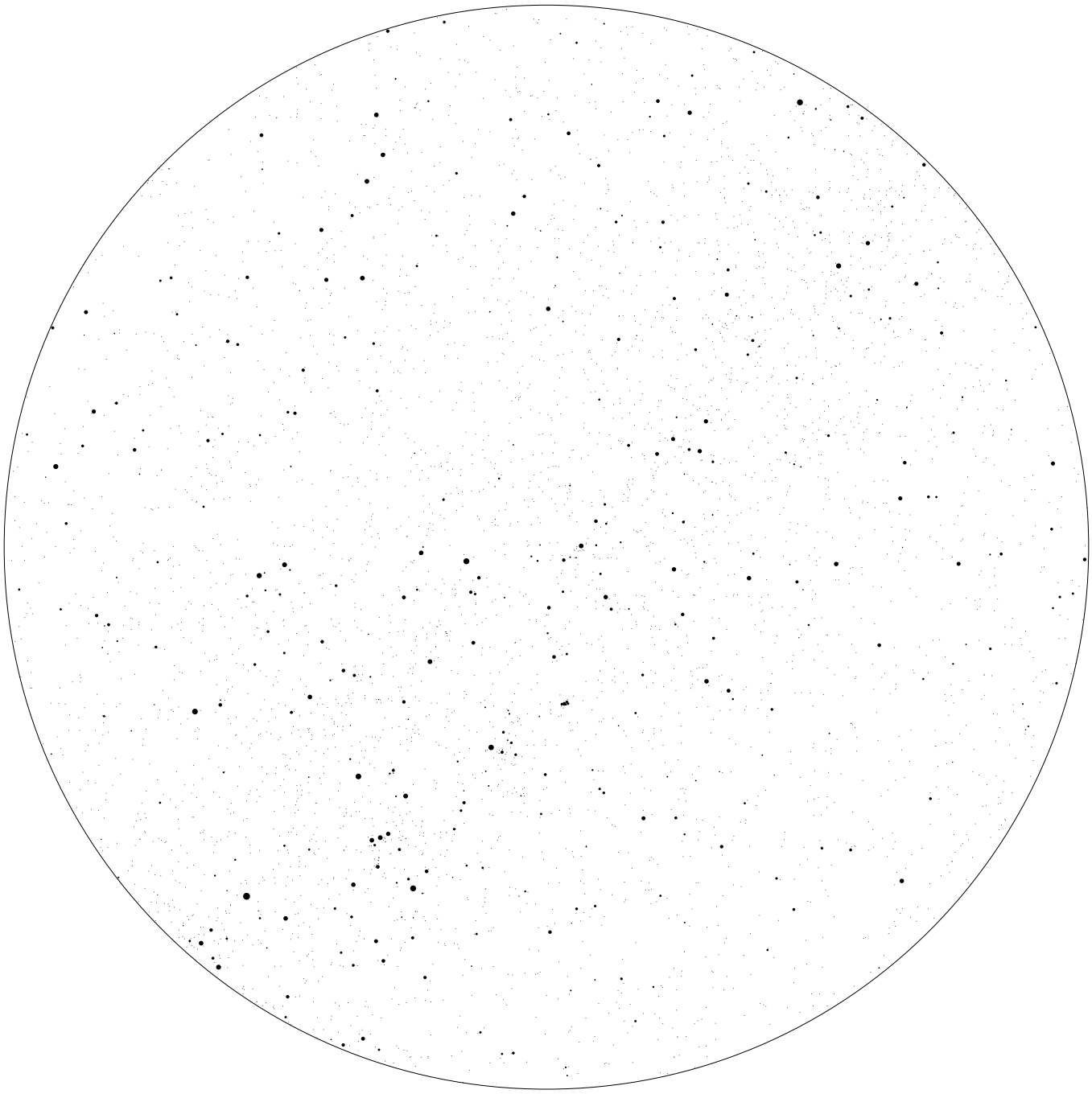

*Vyber si a vytiskni **jen jednu mapu** dle oblohy v čase pozorování. Do ní pak zakresli trajektorii ISS. Následně ji naskenuj jako **poslední stranu** řešení.*

Jméno a příjmení: _____

Krajské kolo 2024/25, kategorie EF (8. a 9. třída ZŠ)

Praktická úloha (mapa 4)

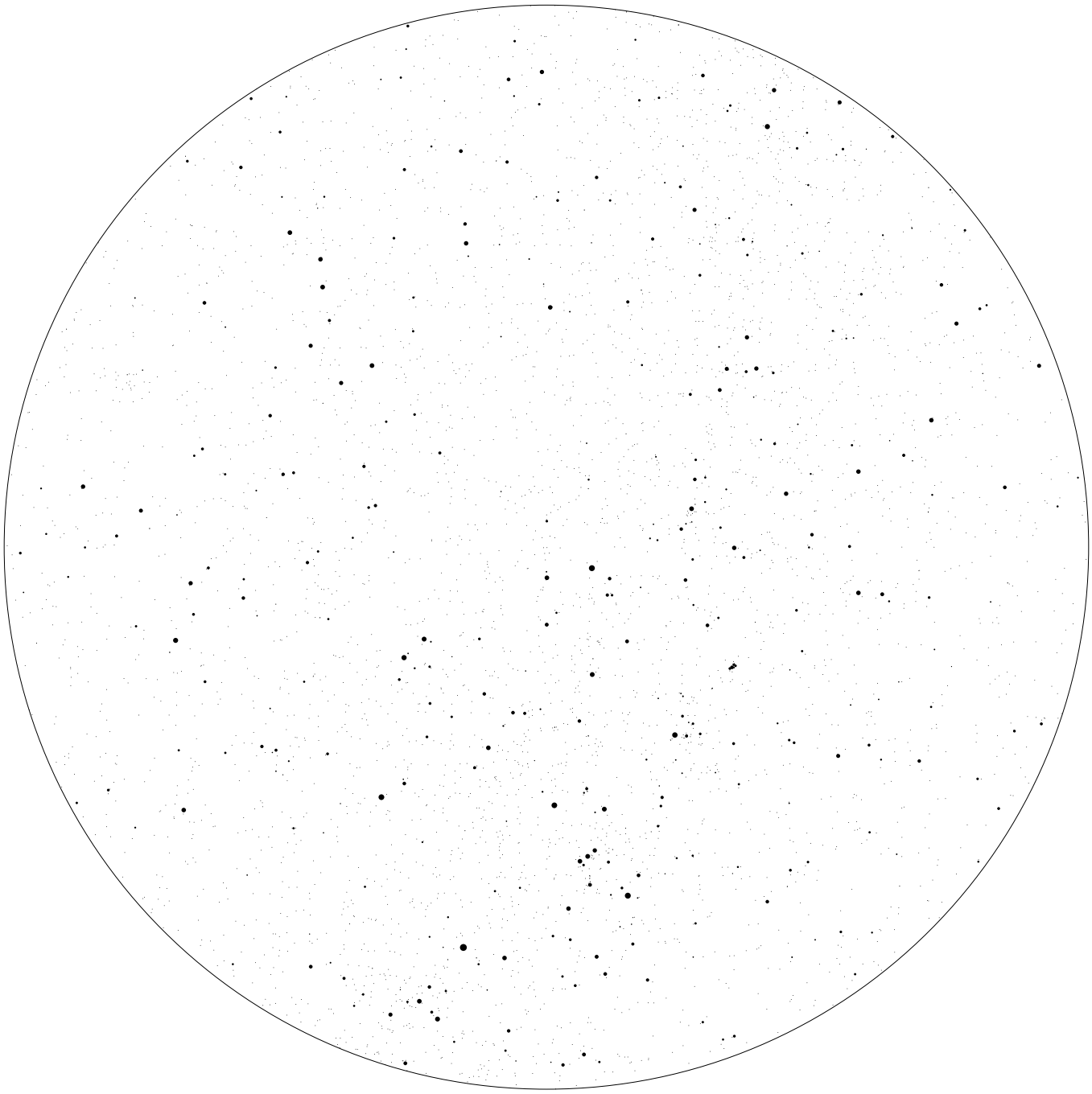

*Vyber si a vytiskni **jen jednu mapu** dle oblohy v čase pozorování. Do ní pak zakresli trajektorii ISS. Následně ji naskenuj jako **poslední stranu** řešení.*

Jméno a příjmení: _____

Krajské kolo 2024/25, kategorie EF (8. a 9. třída ZŠ)

Praktická úloha (mapa 5)

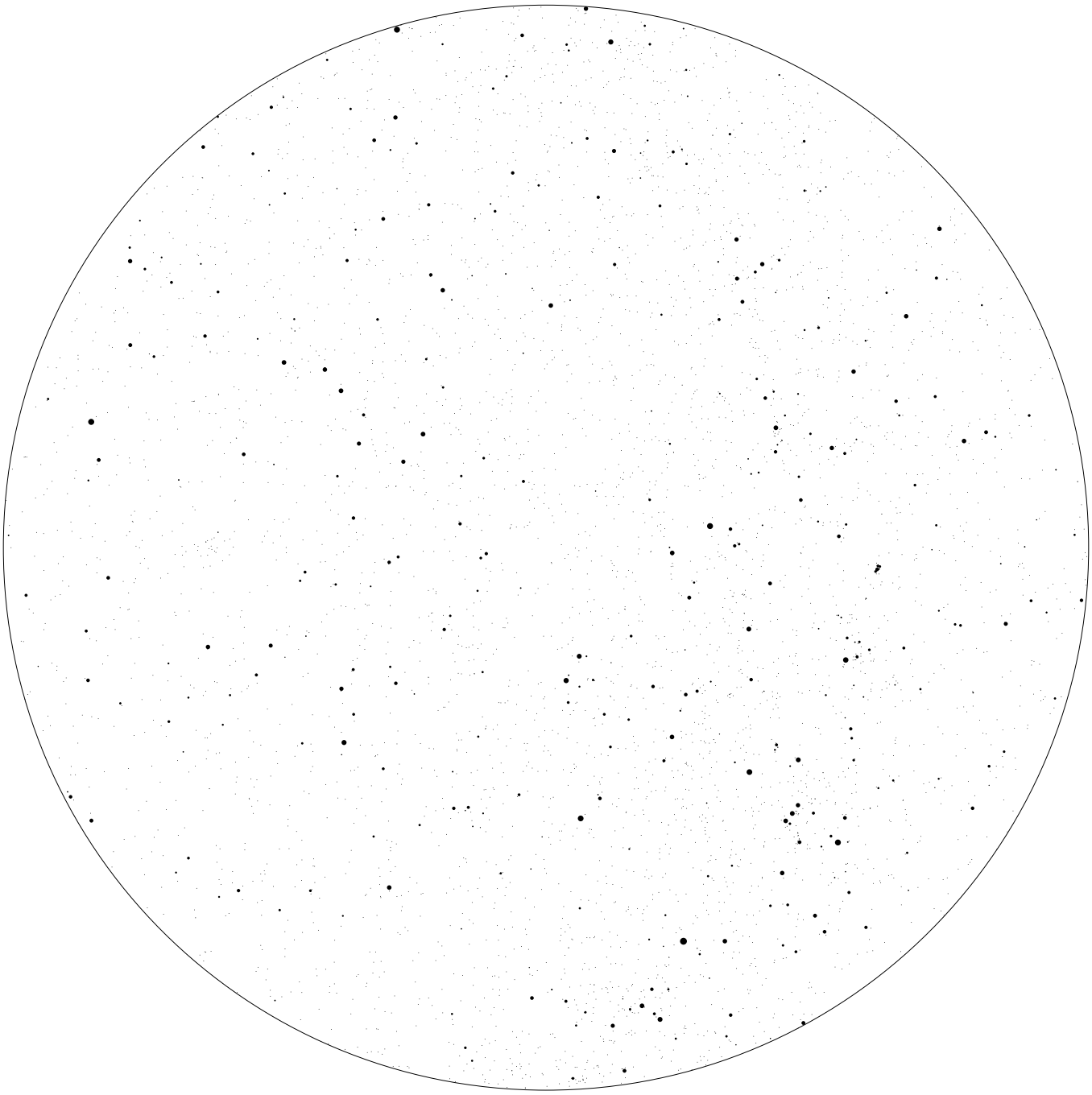

*Vyber si a vytiskni **jen jednu mapu** dle oblohy v čase pozorování. Do ní pak zakresli trajektorii ISS. Následně ji naskenuj jako **poslední stranu** řešení.*

Jméno a příjmení: _____

Krajské kolo 2024/25, kategorie EF (8. a 9. třída ZŠ)

Praktická úloha (mapa 6)

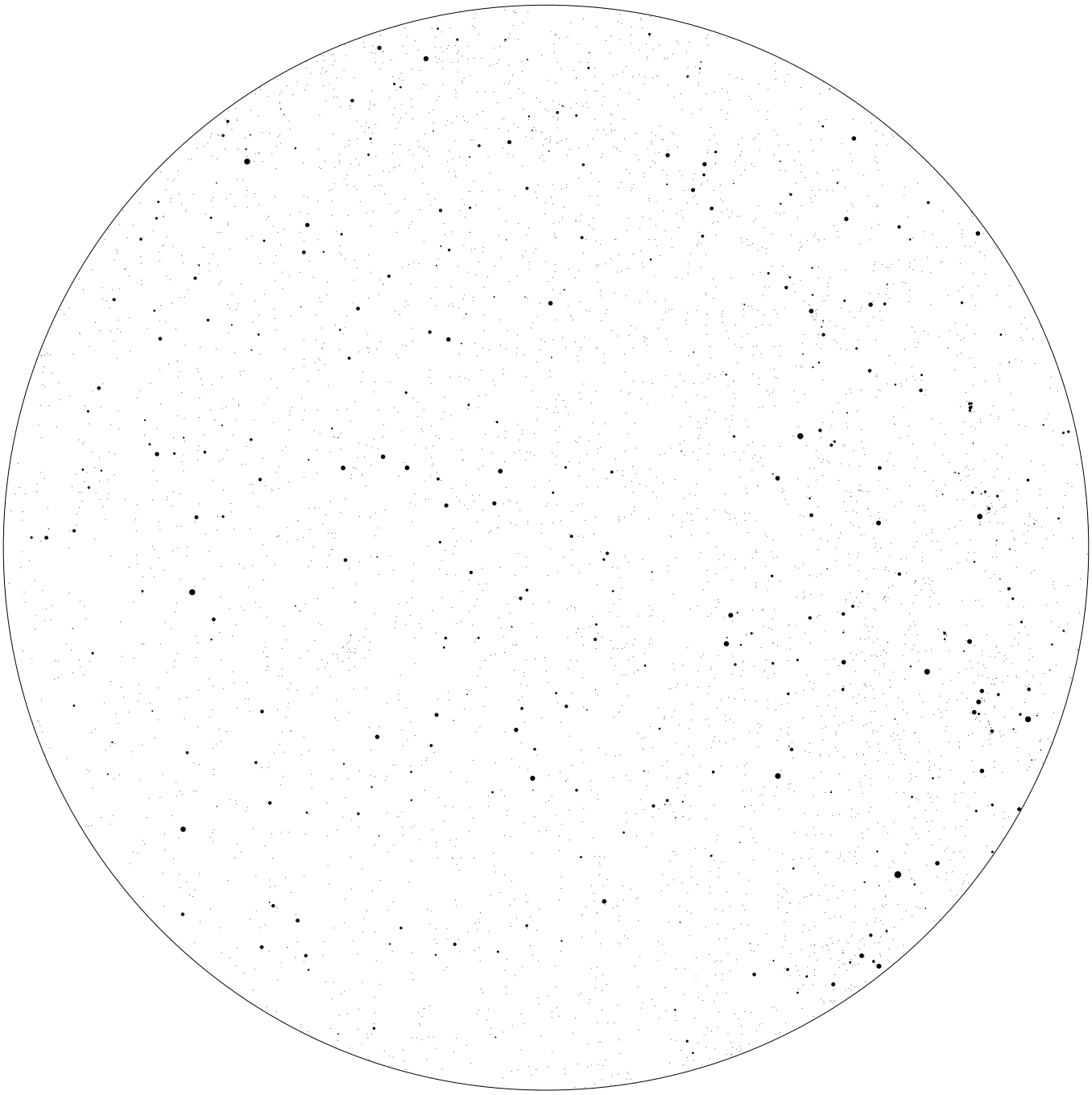

*Vyber si a vytiskni **jen jednu mapu** dle oblohy v čase pozorování. Do ní pak zakresli trajektorii ISS. Následně ji naskenuj jako **poslední stranu** řešení.*

Jméno a příjmení: _____

Krajské kolo 2024/25, kategorie EF (8. a 9. třída ZŠ)

Praktická úloha (mapa 7)

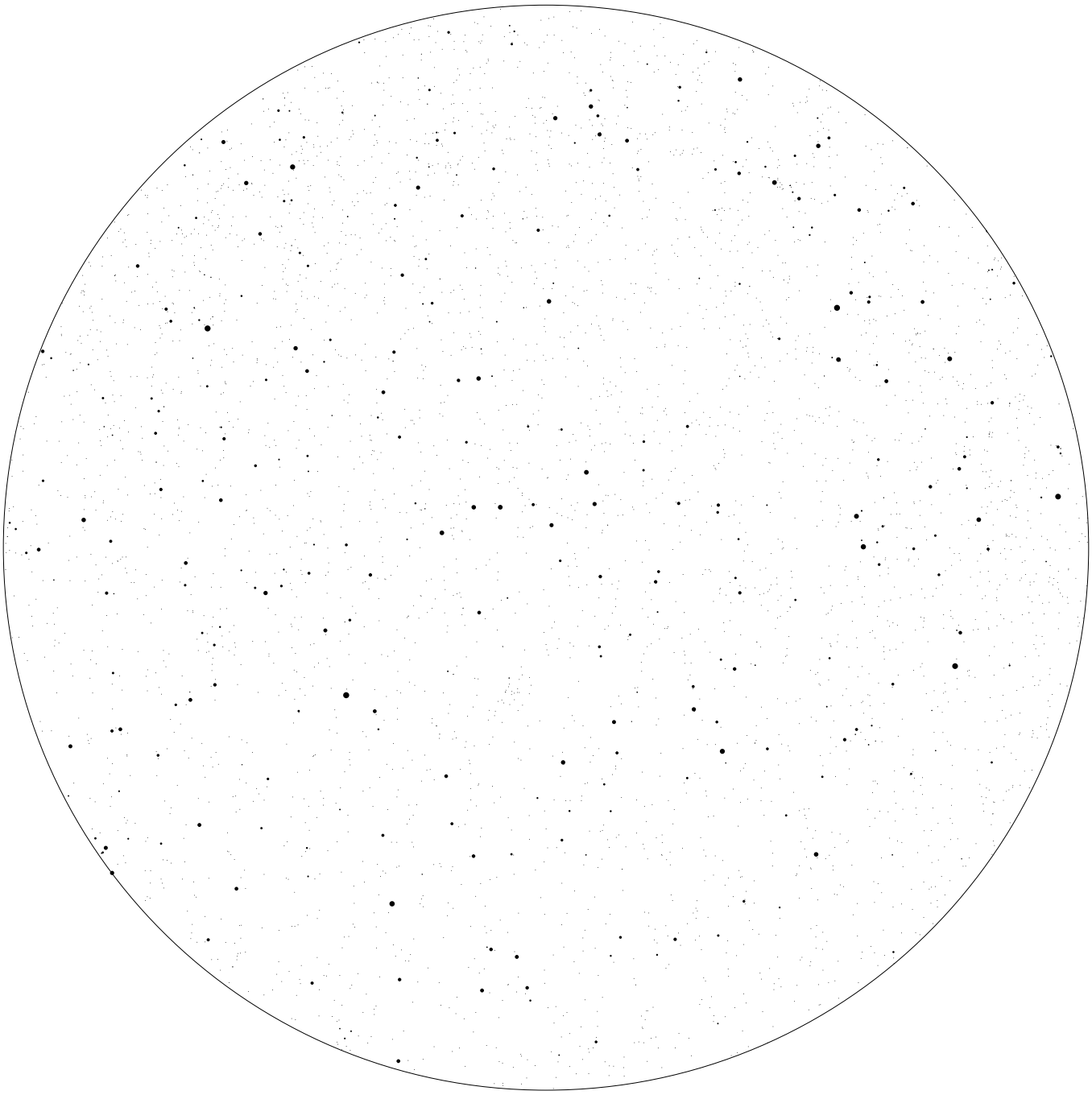

*Vyber si a vytiskni **jen jednu mapu** dle oblohy v čase pozorování. Do ní pak zakresli trajektorii ISS. Následně ji naskenuj jako **poslední stranu** řešení.*

Jméno a příjmení: _____

Krajské kolo 2024/25, kategorie EF (8. a 9. třída ZŠ)

Praktická úloha (mapa 8)

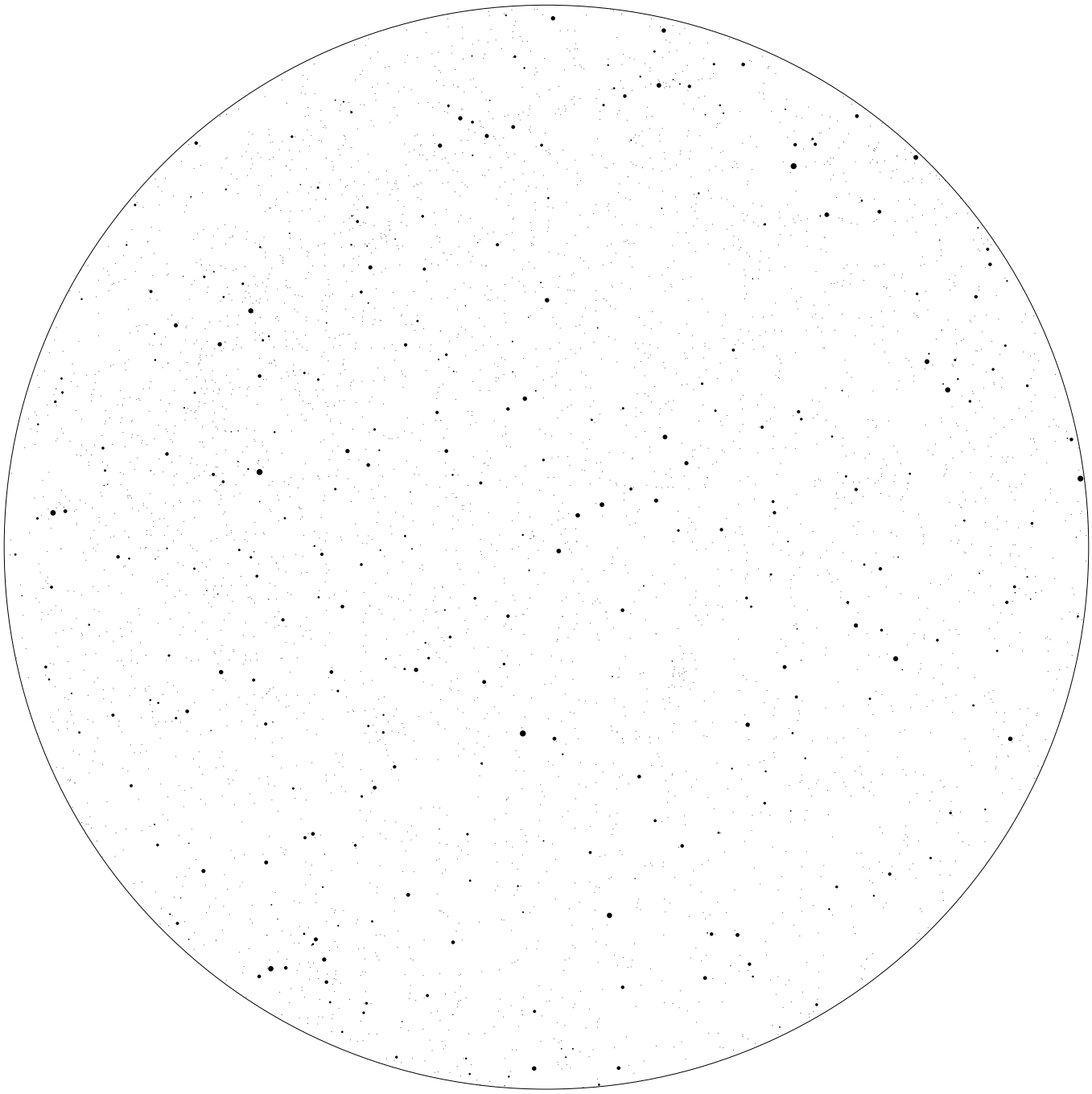

*Vyber si a vytiskni **jen jednu mapu** dle oblohy v čase pozorování. Do ní pak zakresli trajektorii ISS. Následně ji naskenuj jako **poslední stranu** řešení.*

Jméno a příjmení: _____

Krajské kolo 2024/25, kategorie EF (8. a 9. třída ZŠ)

Praktická úloha (mapa 9)

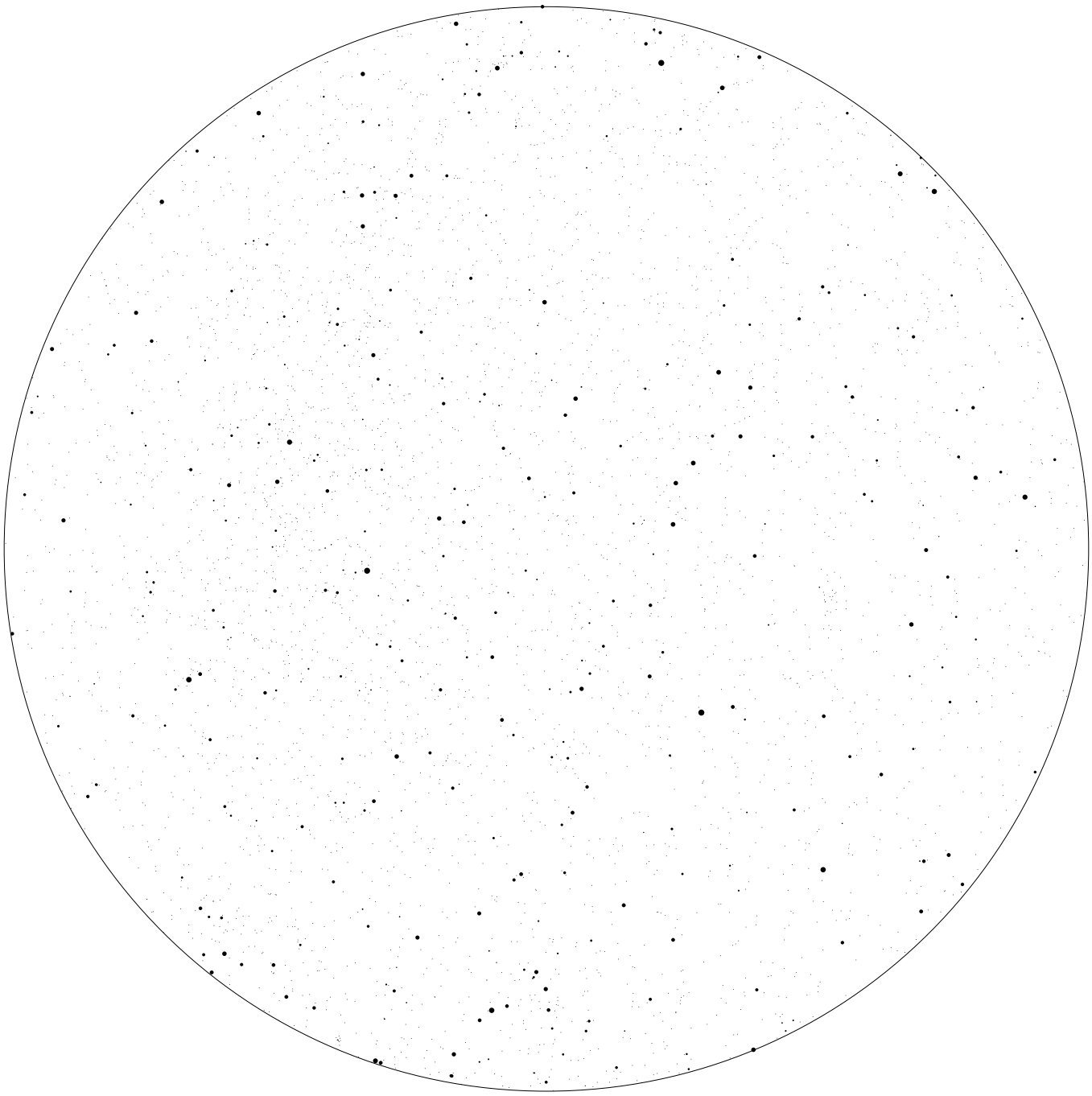

*Vyber si a vytiskni **jen jednu mapu** dle oblohy v čase pozorování. Do ní pak zakresli trajektorii ISS. Následně ji naskenuj jako **poslední stranu** řešení.*

Jméno a příjmení: _____

Krajské kolo 2024/25, kategorie EF (8. a 9. třída ZŠ)

Praktická úloha (mapa 10)

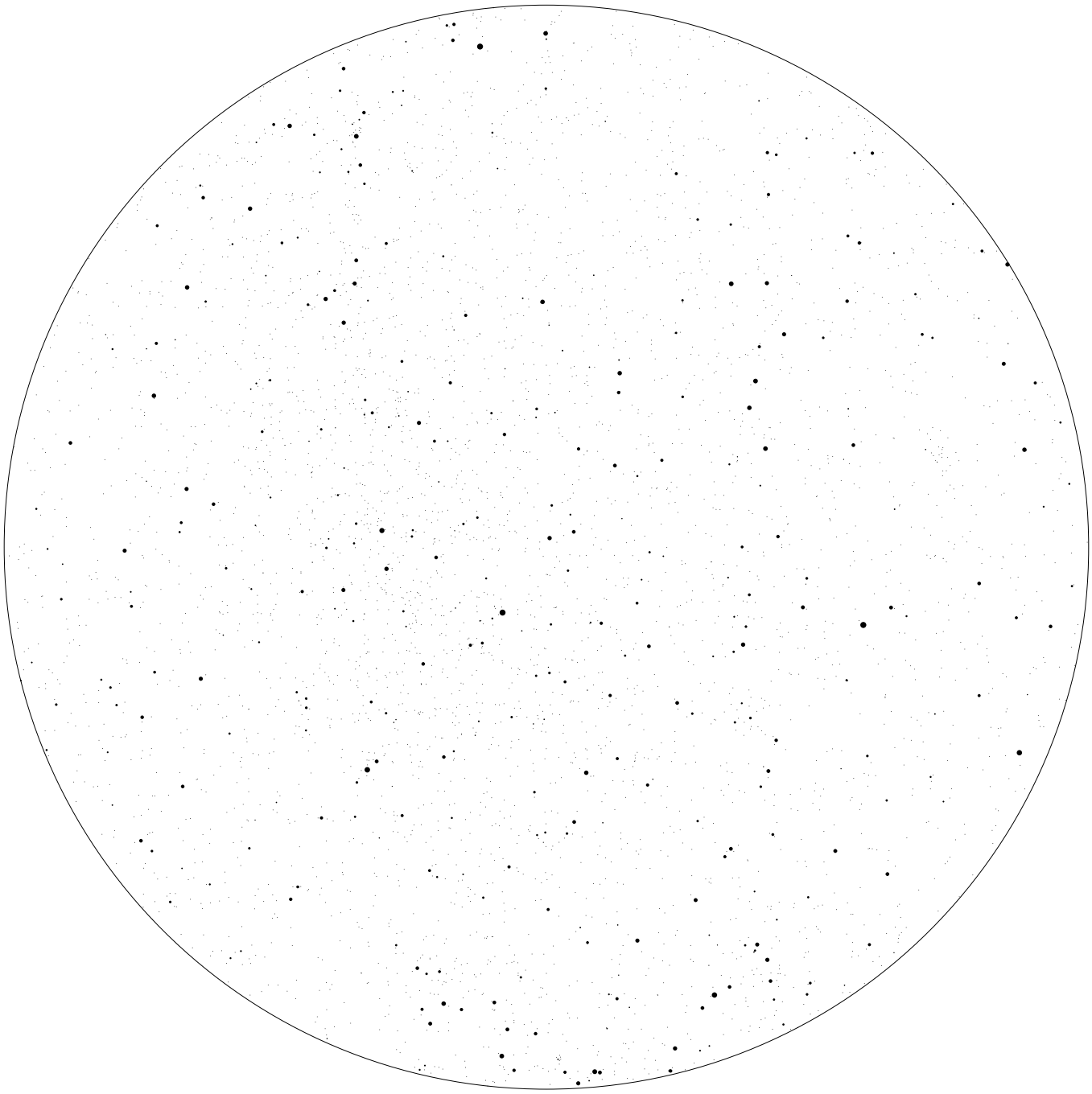

*Vyber si a vytiskni **jen jednu mapu** dle oblohy v čase pozorování. Do ní pak zakresli trajektorii ISS. Následně ji naskenuj jako **poslední stranu** řešení.*

Jméno a příjmení: _____

Krajské kolo 2024/25, kategorie EF (8. a 9. třída ZŠ)

Praktická úloha (mapa 11)

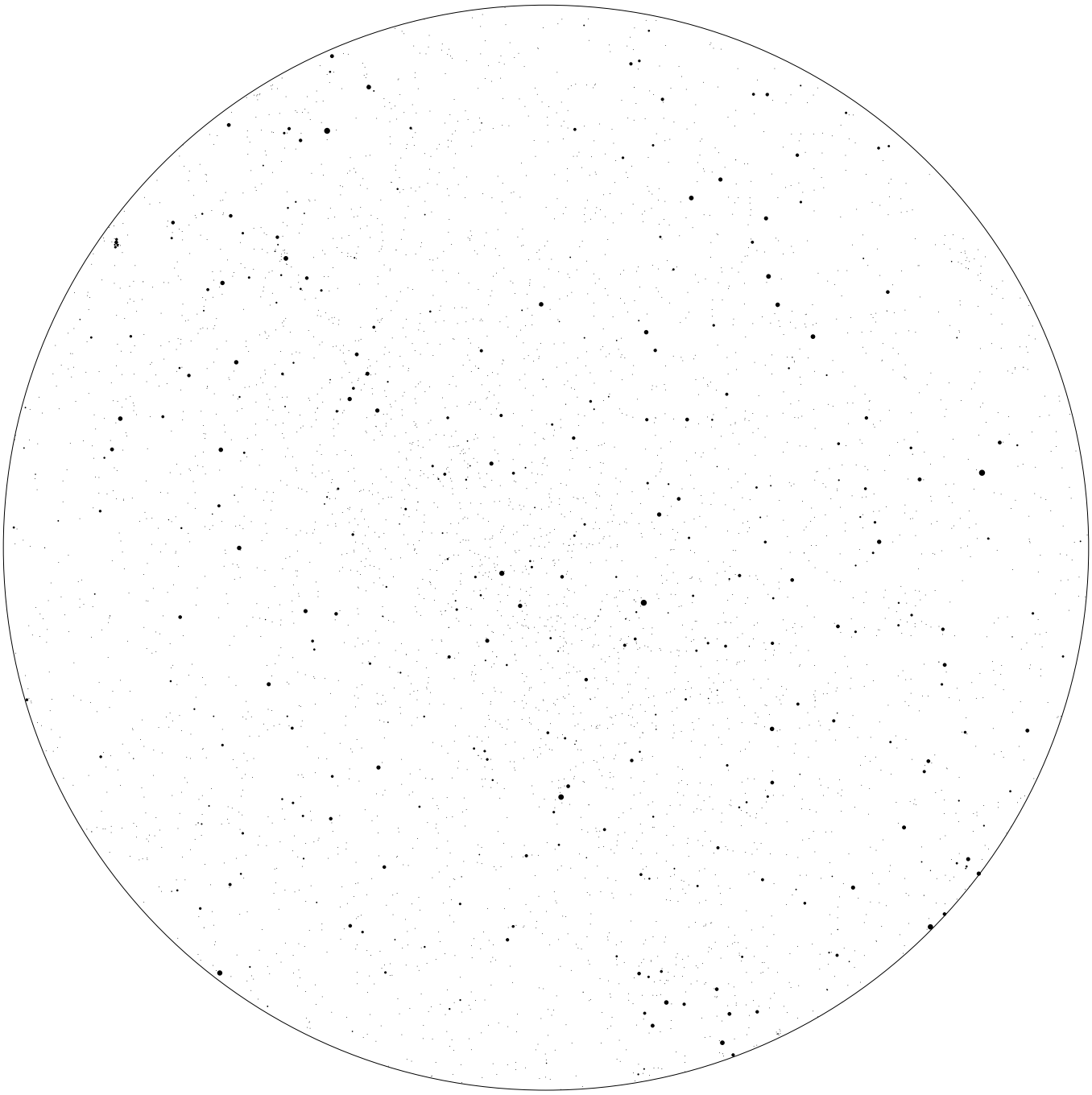

*Vyber si a vytiskni **jen jednu mapu** dle oblohy v čase pozorování. Do ní pak zakresli trajektorii ISS. Následně ji naskenuj jako **poslední stranu** řešení.*

Jméno a příjmení: _____

Krajské kolo 2024/25, kategorie EF (8. a 9. třída ZŠ)

Praktická úloha (mapa 12)

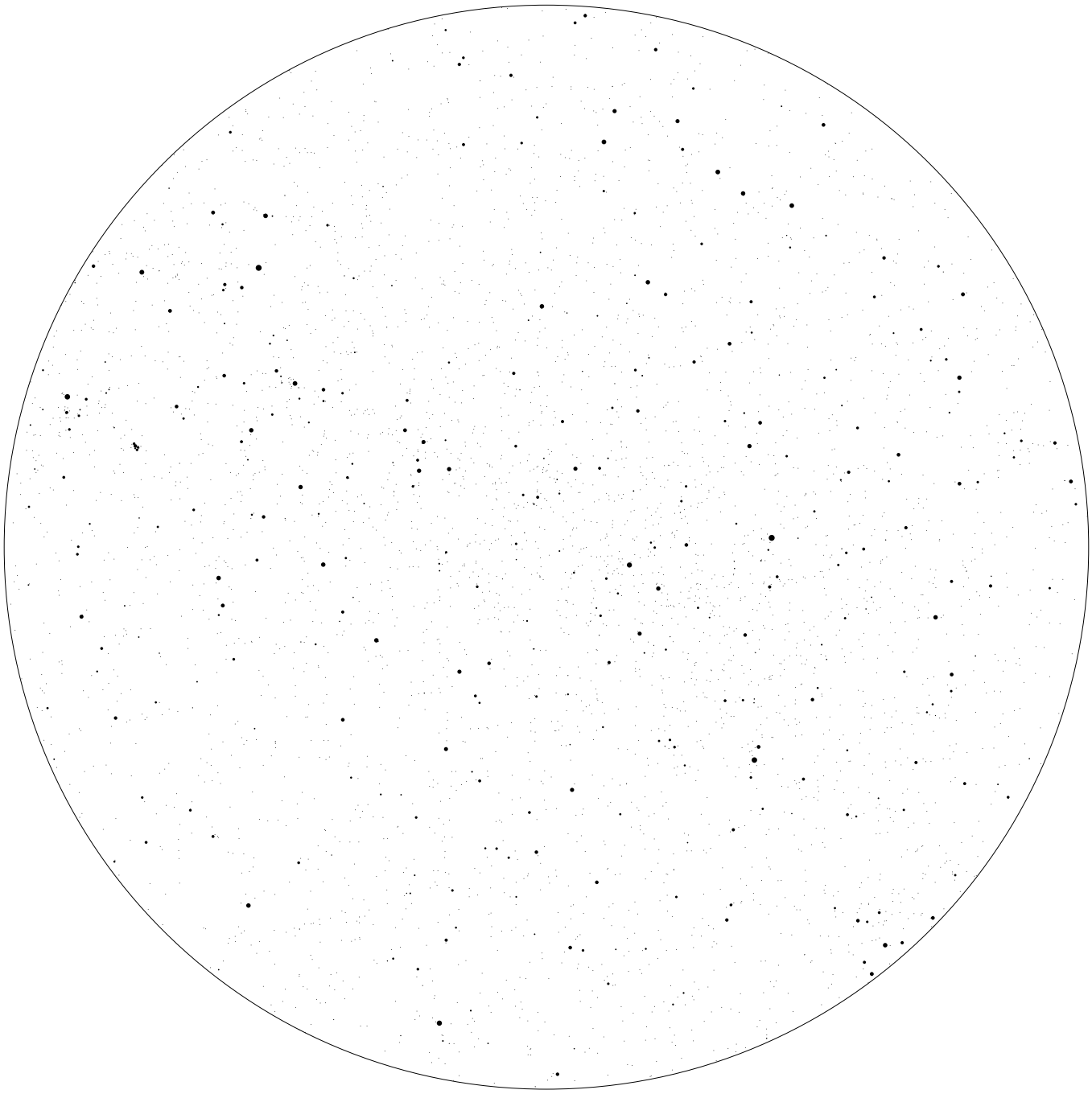

*Vyber si a vytiskni **jen jednu mapu** dle oblohy v čase pozorování. Do ní pak zakresli trajektorii ISS. Následně ji naskenuj jako **poslední stranu** řešení.*

Jméno a příjmení: _____